GUÍA PEDAGÓGICA N°24 DE RETROALIMENTACIÓN.

Escuela: Cruce de los Andes. CUE: 700088900

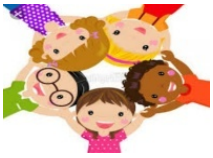

Docente: Isabel María Barboza.

Grado: 3° "A" Turno: Mañana Escenario: 1

Áreas: Lengua y Matemática.

Título de la propuesta: **¡Aprendo jugando en un contexto rural y urbano!**

Contenidos: Lengua:

Lectura comprensiva de textos: Poesía. Reconocimiento de las partes. El reconocimiento de la red semántica de los textos leídos. Sinonimia y antonimia entre las palabras. El uso de signos de puntuación y mayúscula en el párrafo y oración. El reconocimiento de sustantivos comunes, adjetivos y verbos. Tiempos verbales. Separación de palabras en sílabas. Producción de texto instructivo.

Matemática:

El número natural: Lectura y escritura. Valor posicional de las cifras de un número. Relaciones anterior y siguiente. Lectura e interpretación de planos. Ubicación y posición de rectas en el plano: rectas paralelas, perpendiculares y oblicuas. Cuerpos y figuras geométricas. Situaciones problemáticas de multiplicación y división. Cálculos mentales de adición y sustracción. Medidas de capacidad y peso.

Indicadores de evaluación para la nivelación:

Lengua: *Lee y comprende un texto literario. *Reconoce y analiza sus partes. *Identifica párrafo y oración en un texto* Clasifica clases de palabras. *Reconoce tiempos verbales y escribe una oración en tiempo pasado. *Identifica sinónimos y antónimos. *Distingue separación de palabras en sílabas correctamente. *Produce un texto instructivo empleando verbos en infinitivo.

Matemática: *Identifica en el plano rectas paralelas, perpendiculares y oblicuas. *Lee y escribe números naturales de cuatro cifras. *Identifica su valor posicional. *Reconoce descomposición sumativa y multiplicativa. *Escribe anterior y posterior. *Interpreta situaciones problemáticas de división y multiplicación.* Reconoce cuerpos y figuras geométricas.*Interpreta situaciones que involucran medidas de capacidad y peso. *Resuelve cálculos mentales de adición y sustracción. *Escribe un cálculo de adición y sustracción.

Desafío: Rediseñar un juego de mesa que implique la agilidad mental, involucrando actividades de lengua y matemática relacionado con el tema de estudio.(campo- ciudad)

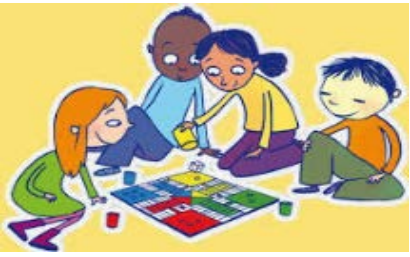

ACTIVIDADES **¡UNA VUELTA POR TODO LO QUE SÉ!**

Área: **Lengua**

1-Lee atentamente la siguiente poesía y escribe un título según el contenido.

Las ciudades tienen calles
y el campo tiene caminos,
prados cubiertos de flores
y puentes sobre los ríos.

Las ciudades tienen fábricas,
mucha gente y mucho ruido…
Y en el campo sólo se oyen
de los pájaros, los trinos.

En la ciudad son tan altos
las casas, los edificios,
que el cielo queda, allí arriba,
lejano, como escondido.

Las calles de la ciudad
tienen tantos caminos.
pero sueño con el campo,
con sus flores y sus ríos.

a-Lee y tacha la opción incorrecta.

Cada línea de la poesía se llama: **estrofa - verso.**

Cada grupo de versos se llama: **rima - estrofa**

Cada estrofa tiene: **cinco versos- cuatro versos**

La poesía tiene: **cuatro estrofas- cinco estrofas.**

b-Anota las palabras de la poesía que riman con estas en las estrofas.

caminos → …… ruido → ……. edificios → ……

2-Comprende el texto, responde en forma completa.

¿Qué lugares diferencia el texto? ¿Cuáles son las diferencias según la poesía?

¿En qué lugar de estos te gustaría vivir? ¿Por qué?

3-- Lee estas palabras de la poesía y une con flecha según corresponda.

Prados	**Verbo**
Altos	**Sustantivo**
Oyen	**Adjetivo**

4-

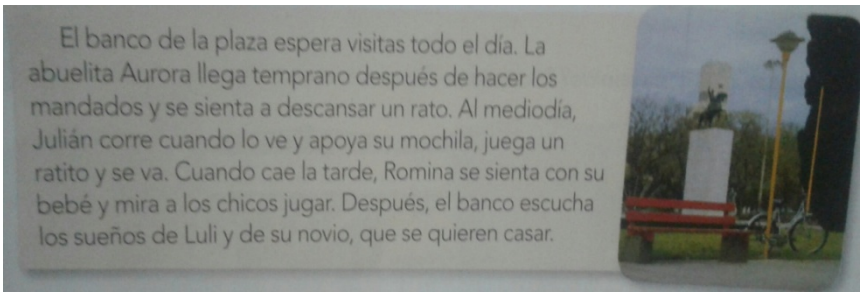

Lee el texto y marca (x) a la respuesta correcta:

El banco de la plaza espera visitas todo el día. La abuelita Aurora llega temprano después de hacer los mandados y se sienta a descansar un rato. Al mediodía, Julián corre cuando lo ve y apoya su mochila, juega un ratito y se va. Cuando cae la tarde, Romina se sienta con su bebé y mira a los chicos jugar. Después, el banco escucha los sueños de Luli y de su novio, que se quieren casar.

*El texto se encuentra en tiempo: pasado….. presente…. Futuro….

*El texto tiene: dos párrafos….. un párrafo…… cinco oraciones…… cuatro oraciones…..

*El párrafo termina con: sangría punto y seguido……sangría y punto final …….

*Las oraciones comienzan con: mayúscula y termina con punto y aparte……

mayúscula y termina con punto seguido……

a-Transcribe la primera oración del texto subraya el verbo, luego pásala a tiempo pasado. Colorea mayúscula y punto.

5- Pinta con rojo las palabras que son sinónimos y con azul los antónimos.

DÍA CORRE ABUELA OYE CAMINA NOCHE VIENE ANCIANA LLEGA ESCUCHA

6- Indica en qué caso las palabras están bien separadas en sílabas.

ciudad ciu - dad ci – u - dad **edificio** edi – fi – ci – o

e – di – fi - cio

abuela a – bu – ela a – bue – la **campo** cam – po ca – mpo

7- Produce el instructivo del juego que vas a rediseñar, recuerda emplear verbos en infinitivo.(Recuerda emplear las partes del texto, título, materiales y reglas del juego)

Área: **Matemática**

*Julián fue a visitar a Luli a la ciudad de Corrientes. En el plano de la ciudad, con un punto rojo está marcado el lugar donde vive.

1-

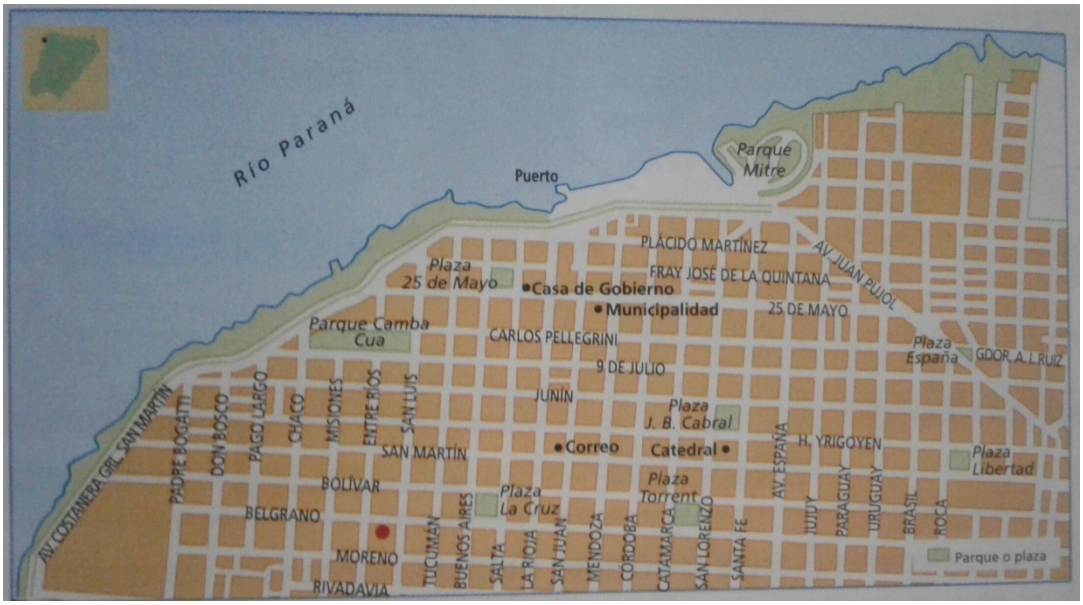

Observa el plano y marca(x) en la respuesta correcta.

Luli vive sobre la calle: Bolivar ◯ Moreno ◯

Las calles San Martín y Belgrano son : Paralelas ◯ Perpendiculares ◯

Las calles Avenida Juan Pujol y 25 de Mayo son: Oblicuas ◯ Paralelas ◯

*En la fábrica de camperas “invierno feliz” donde trabaja Camila , la mamá de Luli , están preparando envíos a negocios.

2-

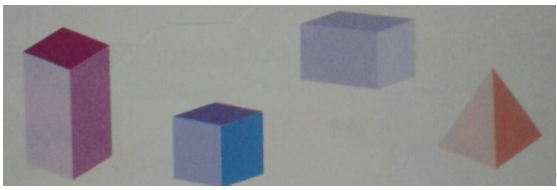

Resuelve encerrando primero la operación matemática que corresponda y realiza el cálculo.

*Camila tiene 48 camperas. ¿Cuántas cajas necesitará para colocar 8 camperas en cada una? SUMA – RESTA- MULTIPLICACIÓN – DIVISIÓN

* Si en total en la fábrica hay 128 cajas y en cada una hay 8 camperas,¿cuántas camperas se fabricaron? SUMA – RESTA- MULTIPLICACIÓN – DIVISIÓN

*Las cajas donde colocarán las camperas tienen las caras planas e iguales.¿Cuál caja es? Enciérralo. Marca(x) Es: cubo…. Prisma……

Cada cara representa una figura : un cuadrado…… un rectángulo…..

3-Escribe en número o en letras según corresponda.

En el campo donde trabaja el papá de Julián hay 3.618 ovejas……

Cinco mil ciento cuarenta vacas ……..

a-Escribe los cinco números anteriores y los cinco posteriores al número de ovejas.

…….. …….. ……. …… ……3.618……. …….. …….. …….. ……

b-Tacha la expresión que no corresponde al número recuadrado y colorea los miles.

3.618

3000+600+10+8 300+60+180 3x1000+6x100+1x10+8x1

4-

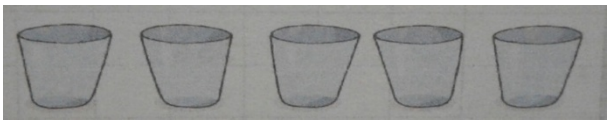

Lee y resuelve.

a)El papá de Julián cosechó 4kg de manzanas,1000g de naranjas, 1/2 kg de cerezas y 2.500g de uva. Ordena de menor a mayor.

b) Julián ordeñó una vaca y puso la leche en 5 vasos que equivale cada uno a 1/4litro.¿Cuántos litros ordeñó? 1litro….. 1 litro y 1/4 ……

5- Ayuda a Julián a resolver mentalmente los cálculos sin hacer las cuentas.

5.847+1.000= 2.493+3.000= 500+40+8= 1.000+235= 3.453 – 453= 735 – 730= 161 – 60 = 5.000 – 200 =

6-Inventa una suma que de 1000 y una resta que de por resultado 500.

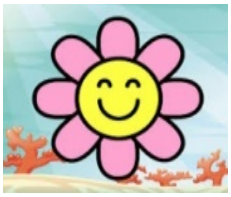

*En el juego rediseñado incluir aprendizajes abordados de matemática y lengua relacionando campo y ciudad.(Juego de la oca)

Directora: Claudia Cabrera **¡ÉXITOS!**